Le Saillant de Saint Mihiel

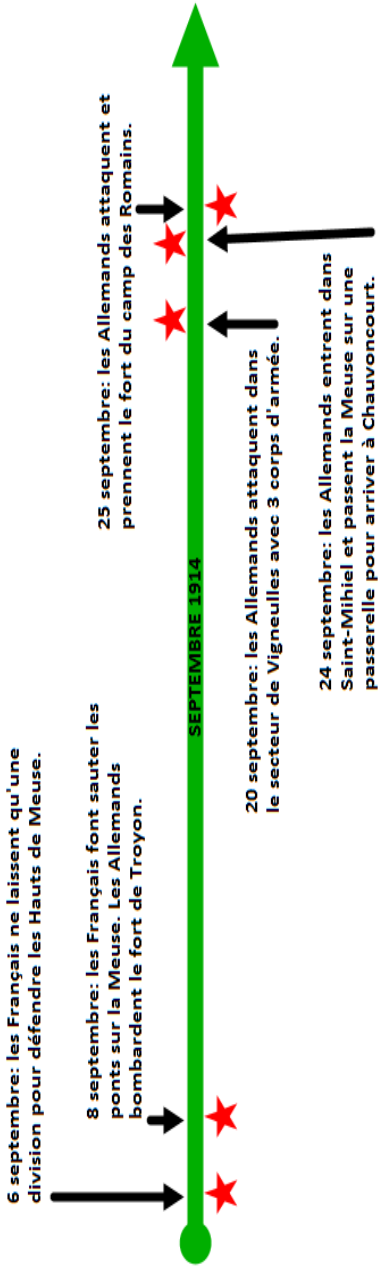

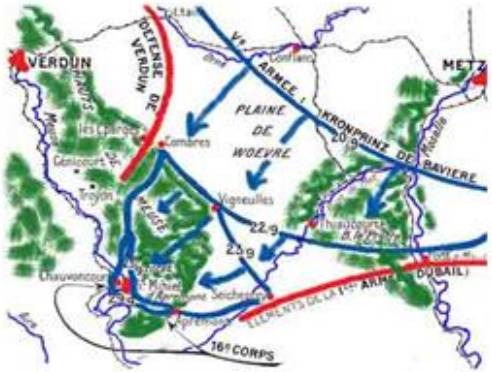

En prenant la ville de Saint-Mihiel, les Allemands sont très avancés, en pointe dans le front français. Le front prend la forme d'une hernie, d'un saillant.

A Saint-Mihiel passe une voie ferrée qui va de Commercy à Verdun. Les Français ne vont plus pouvoir l'utiliser pour ravitailler la place forte de Verdun puisque l'ennemi occupe la ville.

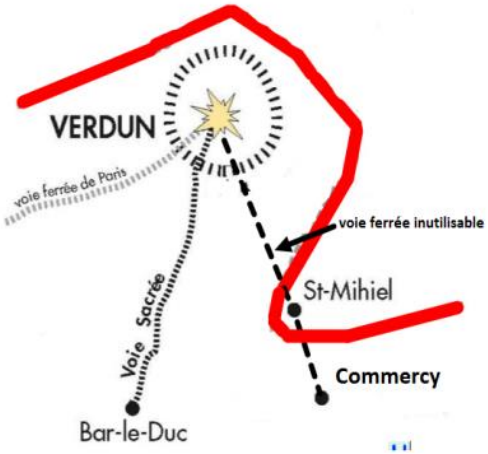

Une carte pour se situer et comprendre :

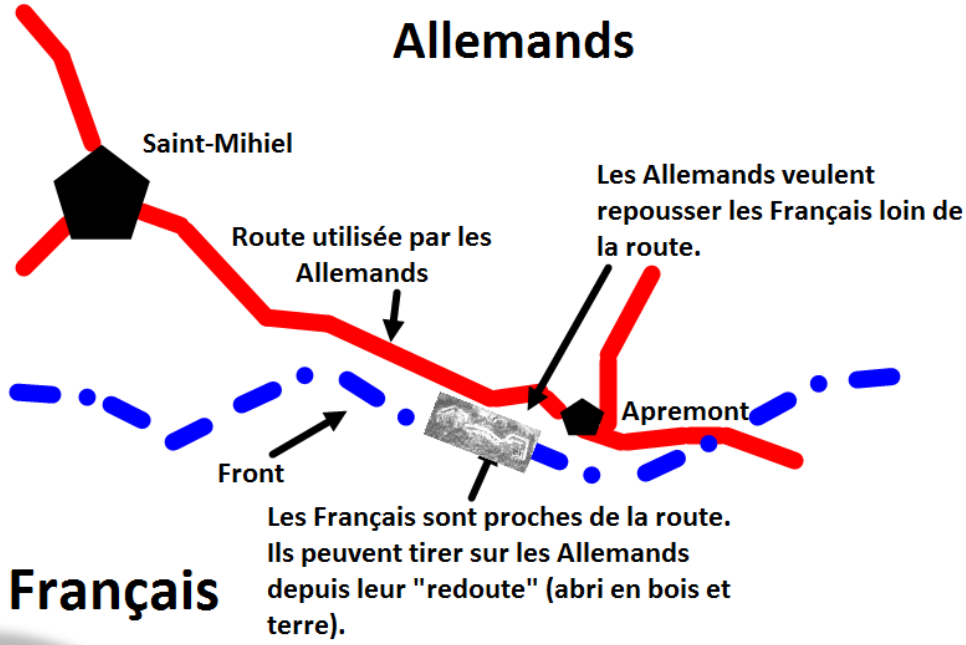

ZOOM sur la redoute

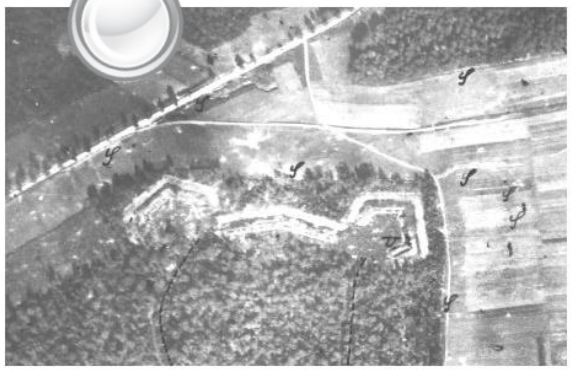

La redoute est un petit fort en bois et terre. Il n'est donc pas très solide. Comme il est proche de la route, les Allemands vont vouloir en chasser les Français qui vont résister pendant des semaines, reculant mètre par mètre.

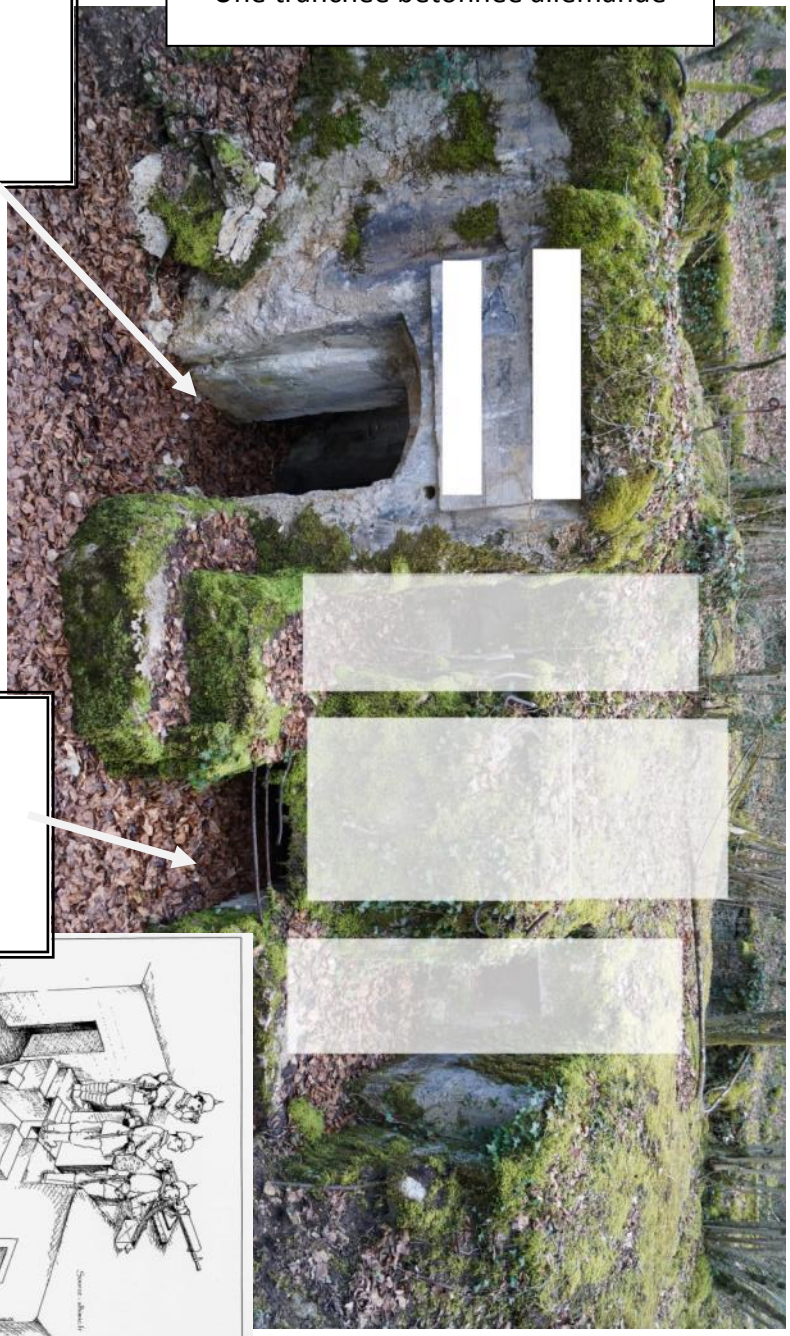

Une tranchée bétonnée allemande

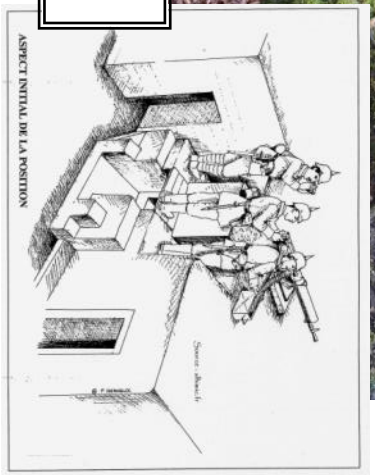

Complète la photographie et les annotations.

Je retiens

Explique le rôle de la géographie dans la guerre :

Pourquoi se forme le « Saillant de Saint Mihiel » ?

Pourquoi les tranchées françaises et allemandes sont-elles différentes ?

Les indices d'une guerre industrielle et moderne à Saint Mihiel :

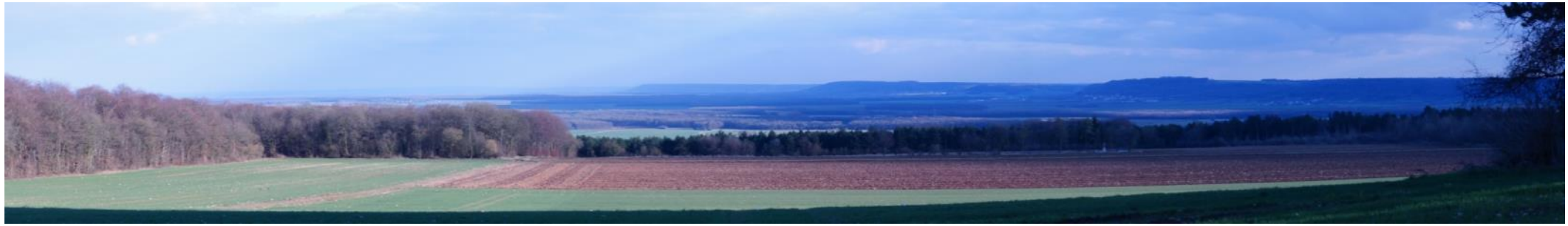

Mon dessin d’observation

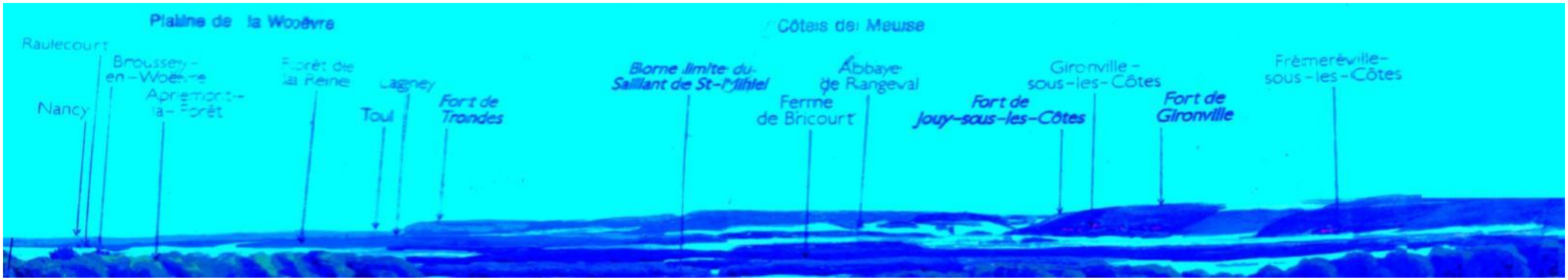

Combien de pas séparent la tranchée allemande de la tranchée française ?

Compare les aménagements français et allemands :